TP N°19	TR CN	FR CN	TR cv	FR cv	Montage Modulaire	Programmation Pupitre Haas
Série : 1			Tri Dim	Ajustage	SW/EFICN	Etude de Fabrication
Ensemble : Imprimante 3D			Pièce :REP 67			

Fiche « Activité élève »

Nom : .....Prénom : ..... Date : .....

Relations entre activités et compétence professionnelles						
			Evaluation			
Activités 1 : PRÉPARATION DE LA FABRICATION						
Unités	C1	S'INFORMER, ANALYSER, COMMUNIQUER	--	-	+	++
U11	C11	Analyse des données fonctionnelles et des données de définition, d'un ensemble, d'une pièce, d'un composant.				
U2	C12	Analyser des données opératoires relatives à la chronologie des étapes de production d'un produit.				
U31	C13	Analyser des données de gestion. (en entreprise)				
U31	C14	Émettre des propositions de rationalisation et d'optimisation d'une unité de production. (en entreprise)				
Activités 2 : LANCEMENT ET SUIVI D'UNE PRODUCTION QUALIFIÉE						
Unités	C2	PREPARER	--	-	+	++
U33	C21	Établir un processus d'usinage.				
U2	C22	Choisir des outils et des paramètres de coupe.				
U2	C23	Élaborer un programme avec un logiciel de FAO.				
U11	C24	Établir un mode opératoire de contrôle.				
Activités 3 : RÉALISATION EN AUTONOMIE DE TOUT OU PARTIE D'UNE FABRICATION						
Unités	C3	INSTALLER, METTRE EN ŒUVRE, CONDUIRE	--	-	+	++
U32	C31	Installer l'environnement de production. (porte pièces, outils et porte outils)				
U31/U33	C32	Mettre en œuvre un moyen de production.				
U32/U33	C33	Contrôler une pièce.				
U32	C34	Contrôler et suivre la production.				
Activités 4 : MAINTENANCE DE PREMIER NIVEAU. REMISE EN ÉTAT APRÈS ARRÊT						
Unités	C4	MAINTENIR, REMETTRE EN ÉTAT	--	-	+	++
U31	C41	Contribuer à assurer la sécurité et la fiabilité de fonctionnement d'un système de production. (en entreprise)				
U31	C42	Mettre en œuvre une procédure de diagnostic. (en entreprise)				
U33	C43	Effectuer la maintenance systématique de premier niveau.				

E1 : Épreuve scientifique et technique.
Sous épreuve E11 Analyse et exploitation de données technique (2h+2h, Coefficient : 3)

E2 : Épreuve de technologie.
Elaboration d'un processus d'usinage (4h, Coefficient : 3)

E3 : Épreuve pratique prenant en compte la formation en milieu professionnel.
Sous épreuve E31 Réalisation et suivi de production en entreprise (Orale 30 min, Coefficient : 2)
Sous épreuve E32 Lancement et suivi d'une production qualifiée (5h, Coefficient : 3)
Sous épreuve E33 Réalisation en autonomie de tout ou partie d'un fabrication (4h, Coefficient : 3)

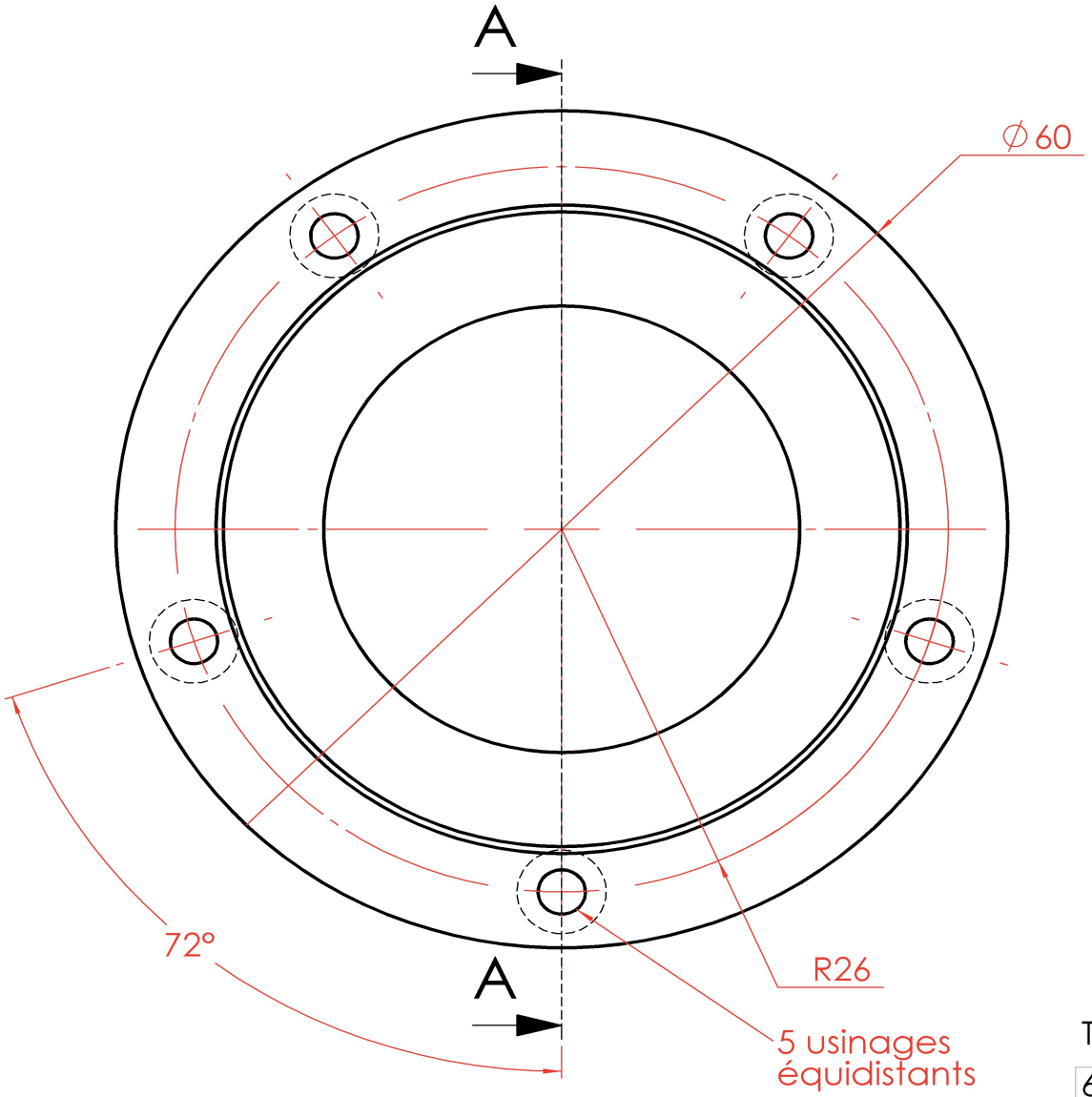

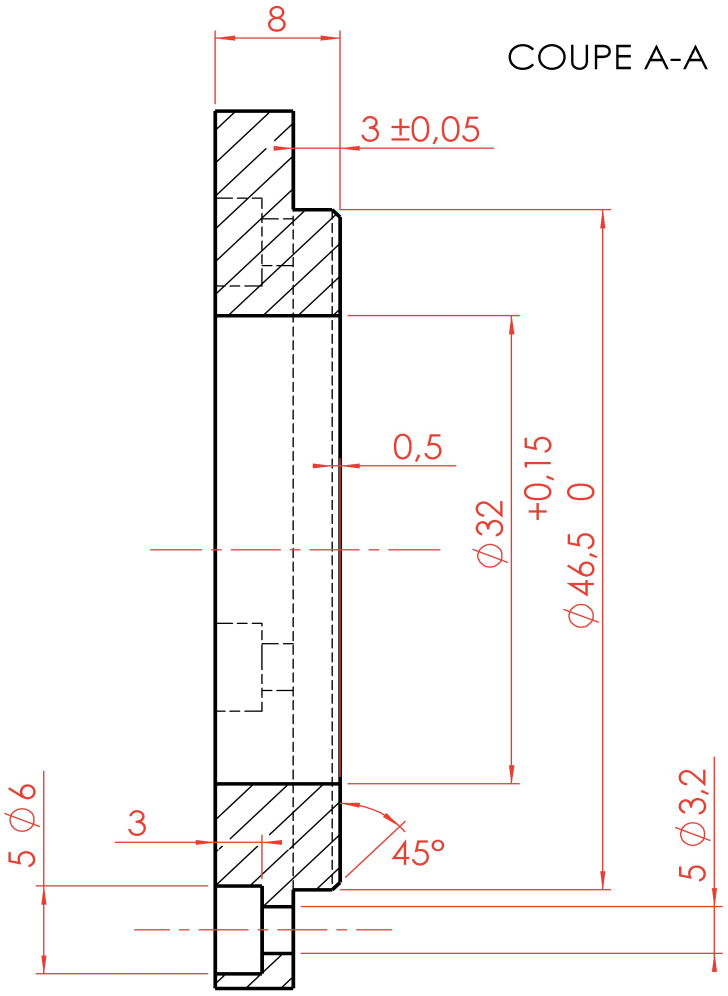

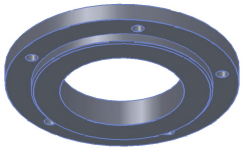

A partir de tout ou partie de…	
	Plan de détail, REP 67 (Couvercle roulement oblique axe Z)
	Fiche « activité élève »
	Un poste équipé de SolidWork et d'EFICN

On demande de…		
5mn	1	Complétez la fiche « Activité élève »
		Etude de fabrication → SolidWork → EFICN → Simulation → ProDoc
	2	Sur le plan de détail :
		* Représentez le brut en vert. (brut ∅70 mm, lg 30 mm)
		* Coloriez en rouge les surfaces à usiner dans la phase tournage.
		* Réalisez la mise en position isostatique.
		* Positionnez l'OP.
	3	Sur la feuille N°4 :
		* Rédigez la liste des outils nécessaires pour usiner la pièce.
		* Donnez les paramètres de coupes pour les outils.
		* Indiquez les différentes phases et la suite des usinages.
	4	***Démarrez SolidWork***
		Dessinez (avec les configurations)
	5	***Démarrez EFICN.***
		Définissez les différentes phases.
		Sélectionnez les outils et les paramètres de coupe.
		Sélectionnez les entités d'usinages.
	6	***En présence du professeur : Simulez l'usinage.***
	7	Rédigez le contrat de phase avec ProDoc :
		* Insérez la pièce dans la zone dessin.
		* Dessinez le brut.
		* Cotez la pièce (Cf et Co).
		* Réalisez la mise en position isostatique.
	8	Imprimez : l'A.P.E.F, le contrat de phase et la fiche « outils ».
	9	Rangez le poste de travail.

Autonomie attendue					
Autonomie					
Appréciation sur l'activité					
+ → +++++	+	++	+++	++++	+++++
Poste de travail					
Comportement					

TOLERANCES GENERALES : ISO 2768 fH

Ra 3.2

Rep	Nb	Désignation	Matière	Observation	Référence
67	1	Couvercle roulement oblique axe Z	2017A	.....	45067

Production Mécanique

www.prof-mpk.fr

Année 2012

Format : A4

Modification:

Ech. 2:1

Modification:

Dessiné par: MPK

IMPRIMANTE 3D

Echelle 1:2